смекалочка • №10 • 2011

СКОЛЬКО БУДЕТ 3+5=?

Развивающие математические задания для детей

5-7 лет

Мир.детства5.

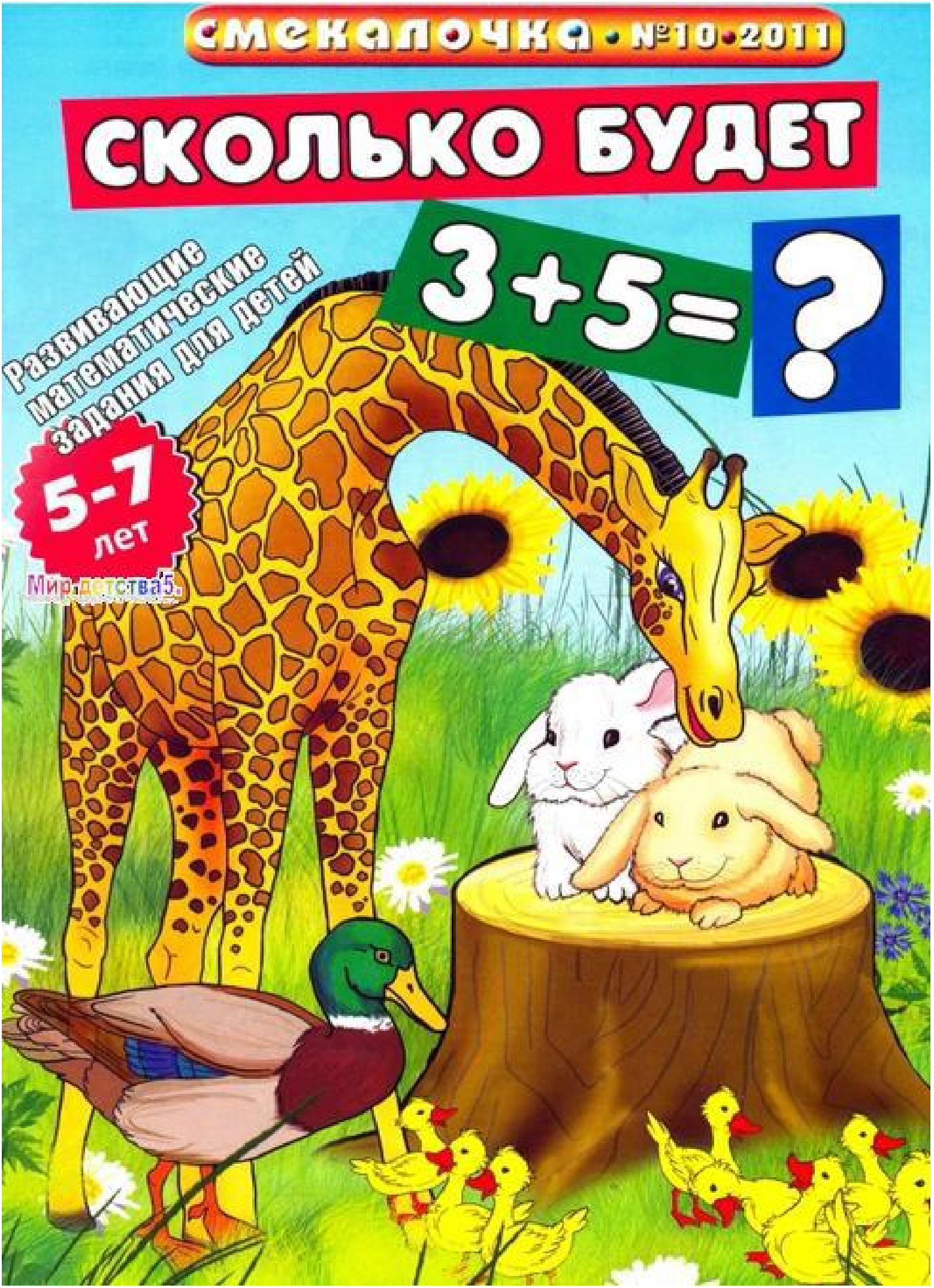

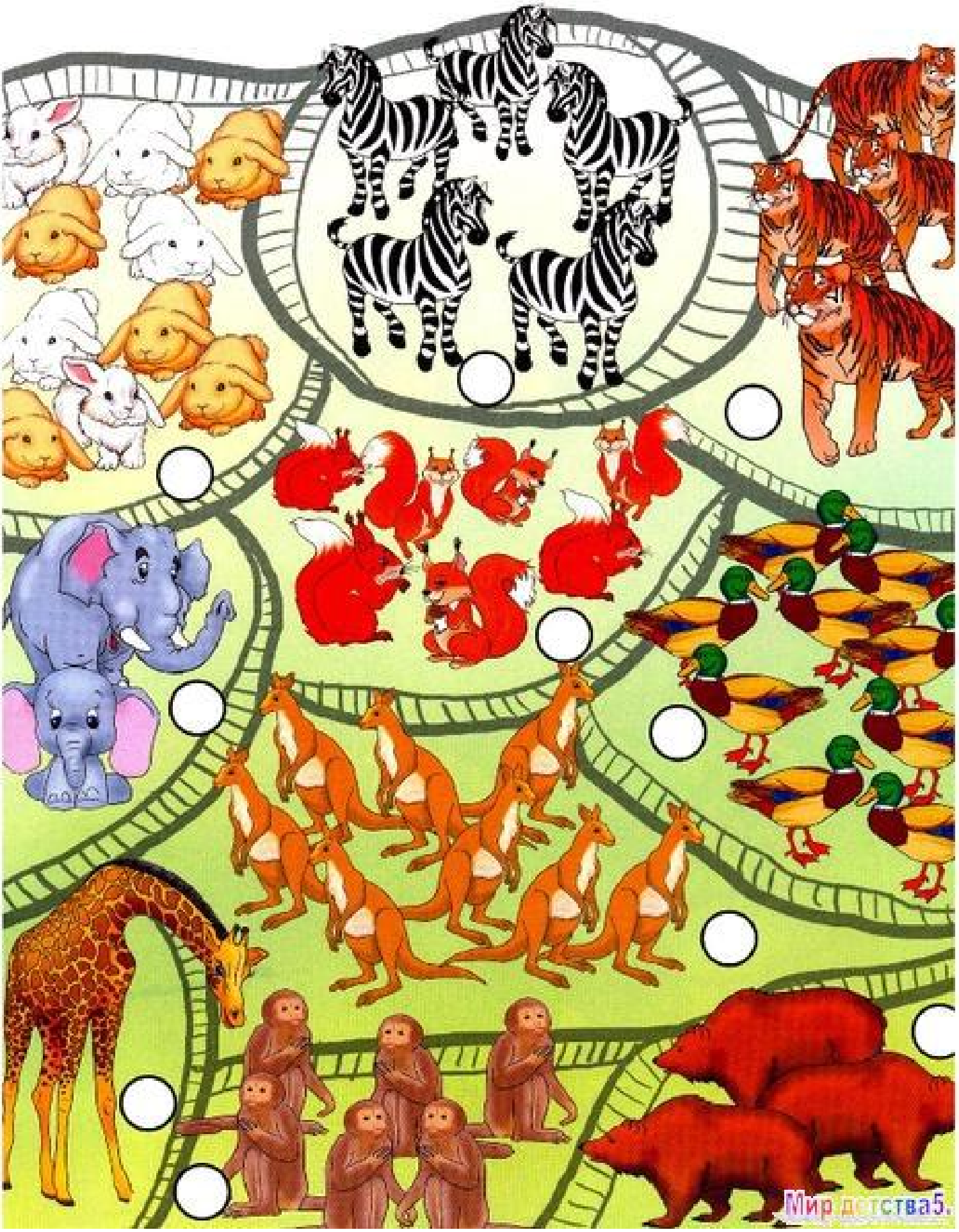

Привет! Сегодня мы займёмся математикой и для начала заглянем в зоопарк! Сосчитай, сколько зверей каждого вида разгуливают по вольерам. Запиши цифрой в кружочке.

Мир детства5.

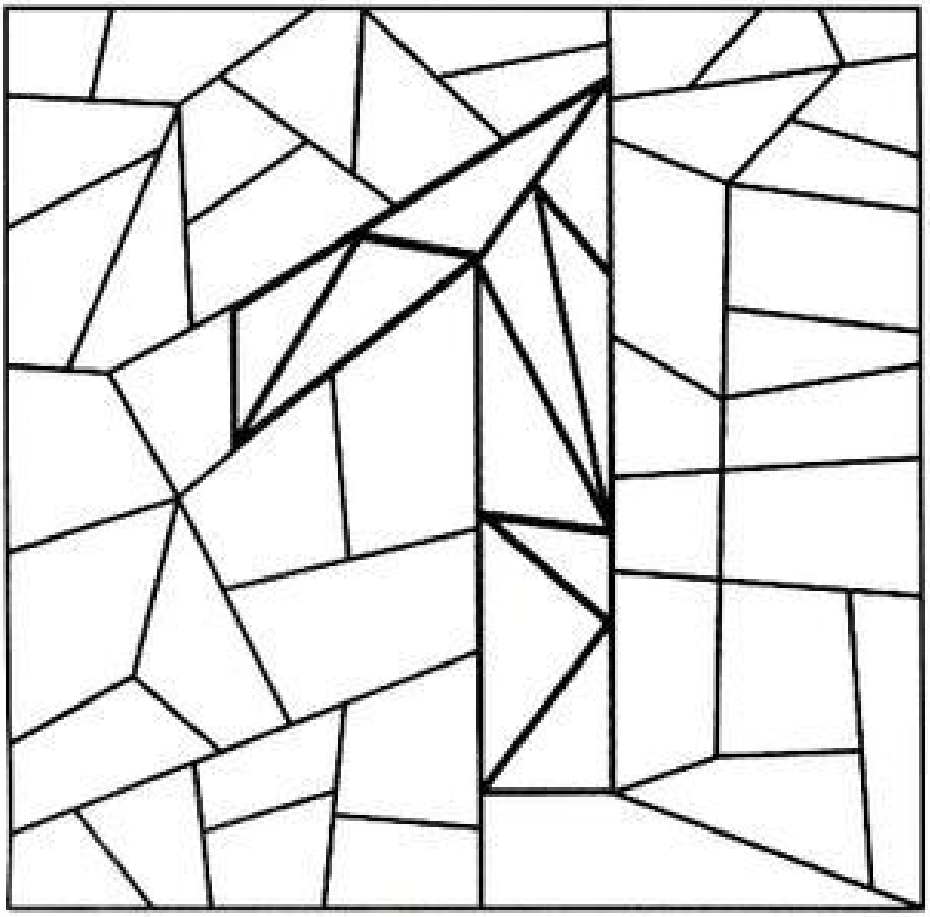

Раскрась треугольники красным цветом, а четырёхугольники – жёлтым цветом.

Составь слова из букв, за которыми спряталась цифра 1.

5 + К = 6

7 – О = 5

9 – С = 7

8 + И = 9

4 + М = 6

5 + Е = 7

6 – Т = 5

7 + Н = 9

5 – Л = 4

8 – К = 5

6 + Е = 7

9 + Б = 6

4 + С = 7

9 – В = 8

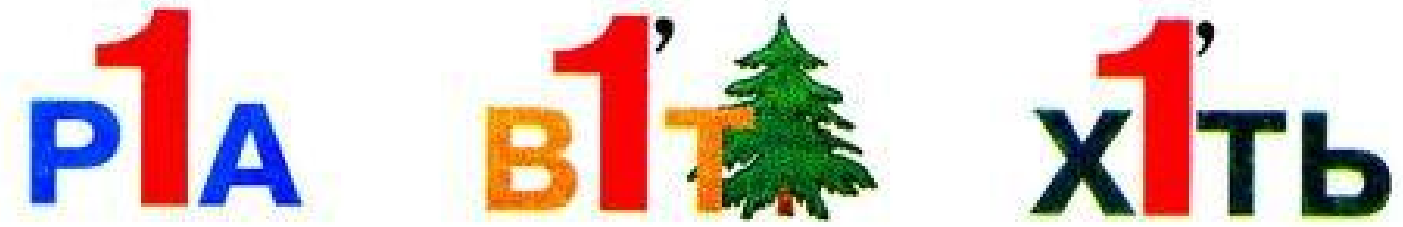

Разгадай ребусы.

Раскрась «чешуйки» с точкой. Какая цифра получилась?

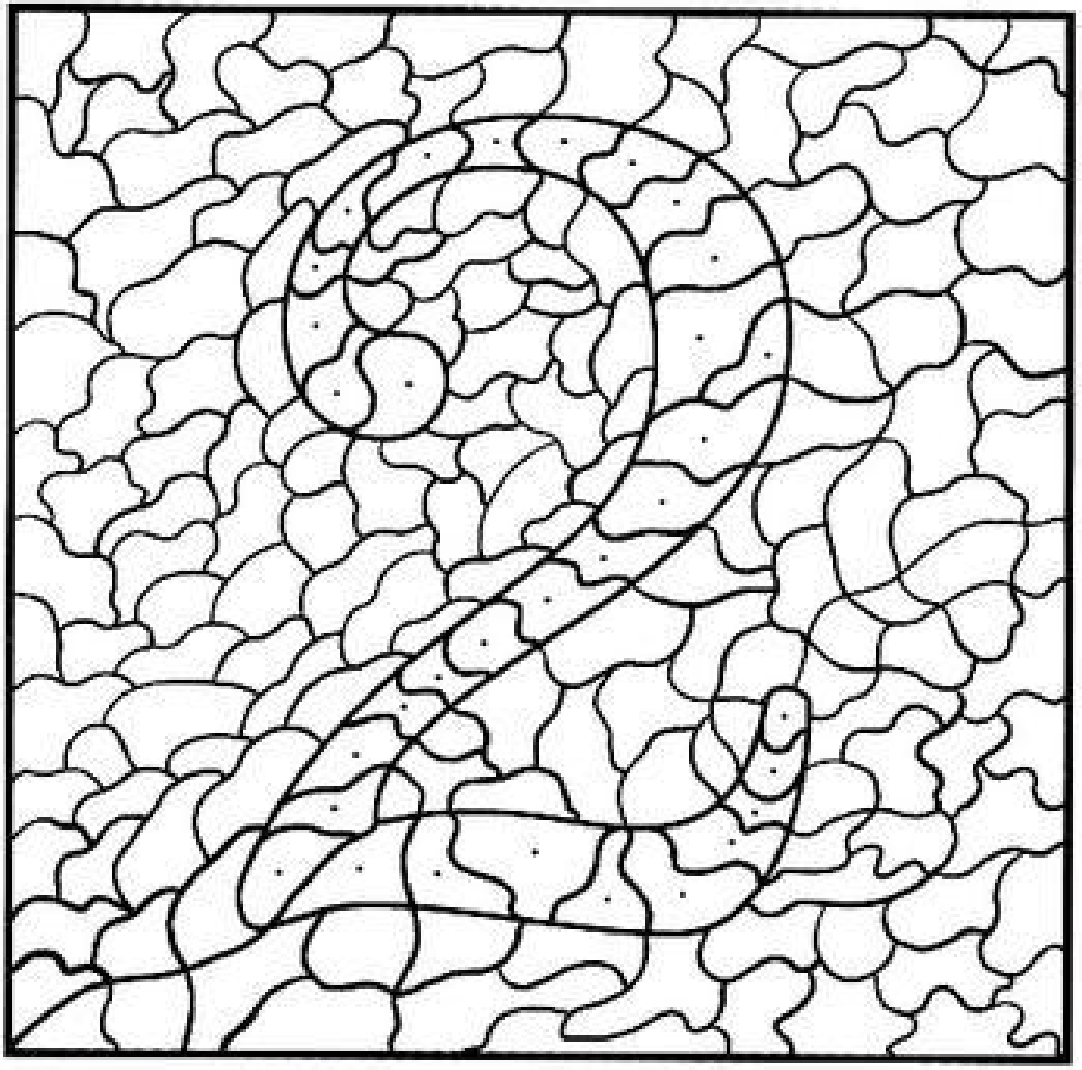

Обведи квадрат со стороной в 2 клеточки, внутри которого будут 2 цветочка.

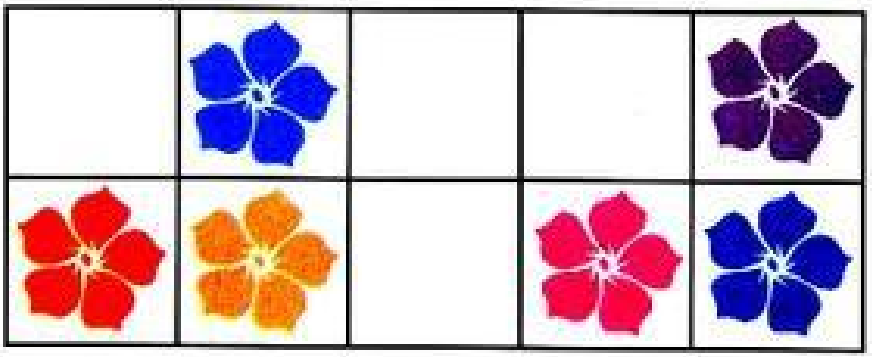

Прочитай русскую потешку и ответь на вопросы.

Зайчишка-трусишка
По полю бежал,
В огород забежал,
Морковку нашёл,
Капусту нашёл.
Сидит грызёт.
Беги прочь –
Хозяин идёт!

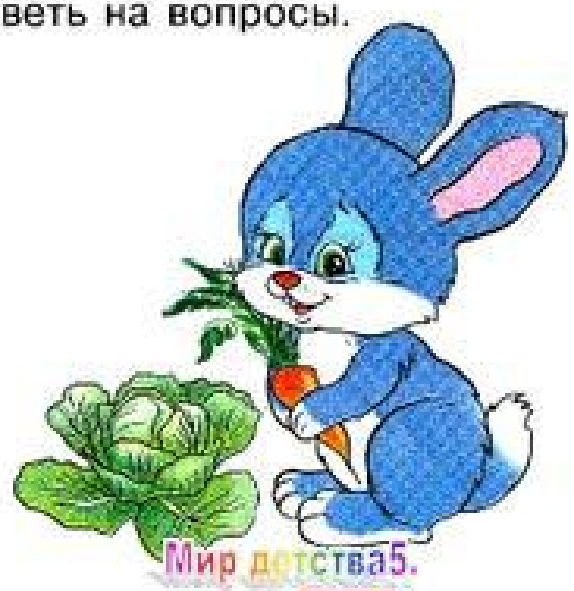

Сколько фруктов нашёл зайчишка в огороде?

Сколько овощей нашёл зайчишка в огороде?

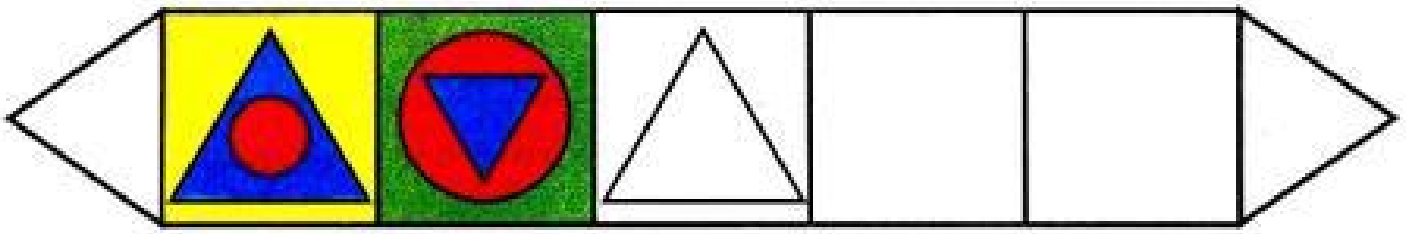

Продолжи узор.

Какая это цифра? Закончи аккуратно штриховку.

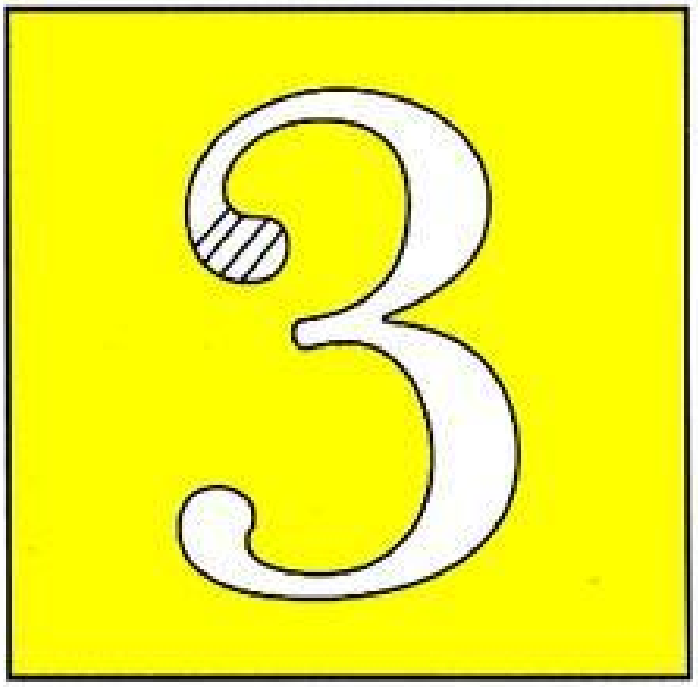

Закрась 3 кружка.

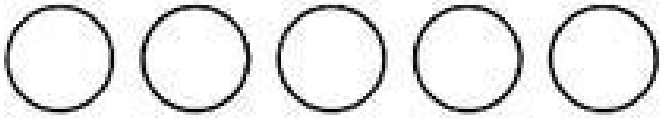

Закрась третий кружок.

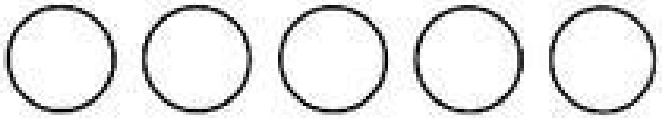

Нарисуй треугольник так, чтобы все солнышки были внутри него, а все грибочки – за его пределами.

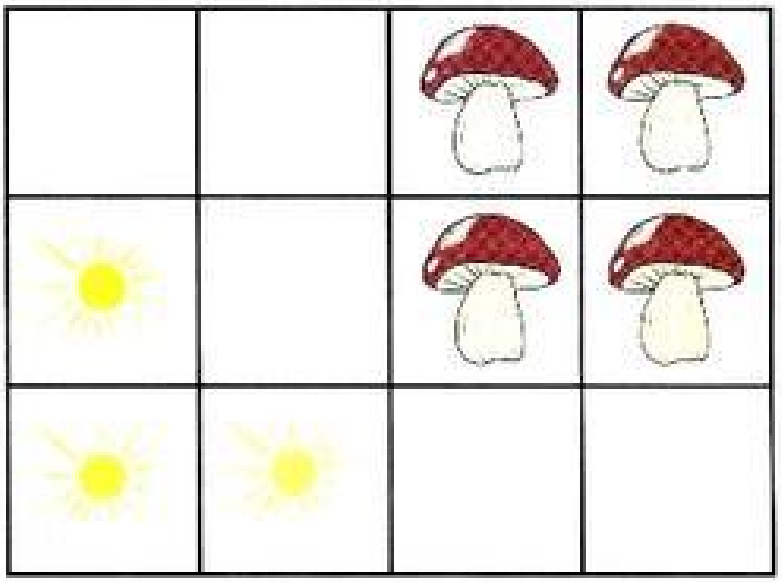

Три кирпичика вместе равны одному большому кирпичу.

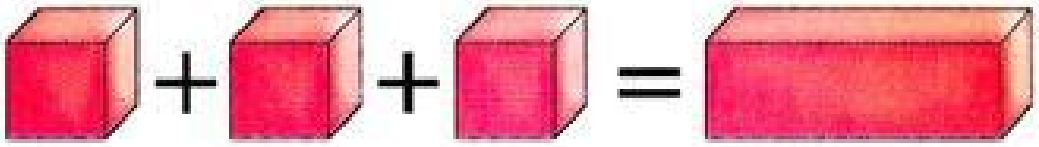

Сколько нужно взять больших кирпичей, чтобы построить такие фигуры?

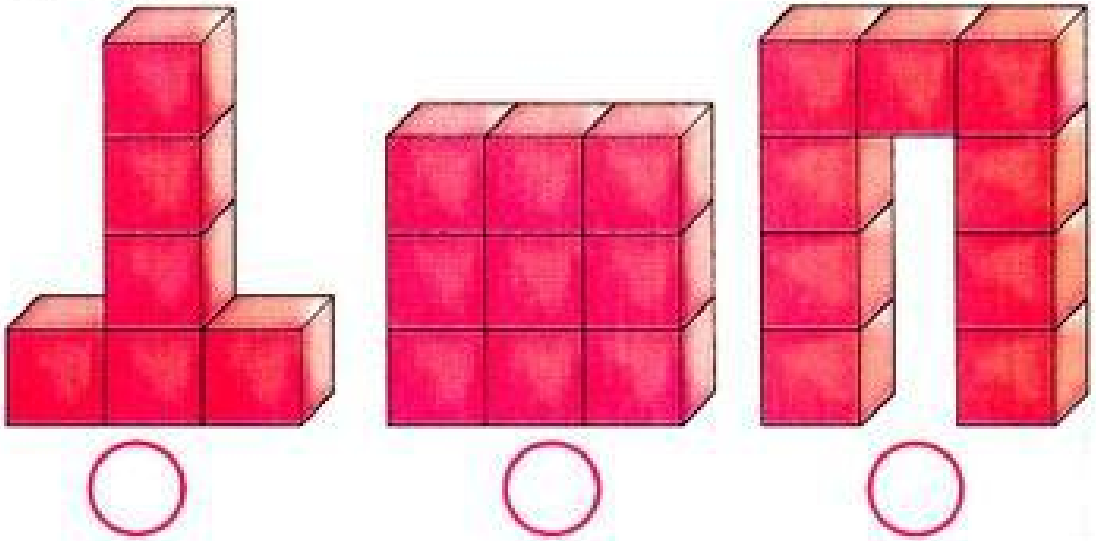

Раскрась четырёхугольники синим цветом, а треугольники – жёлтым.

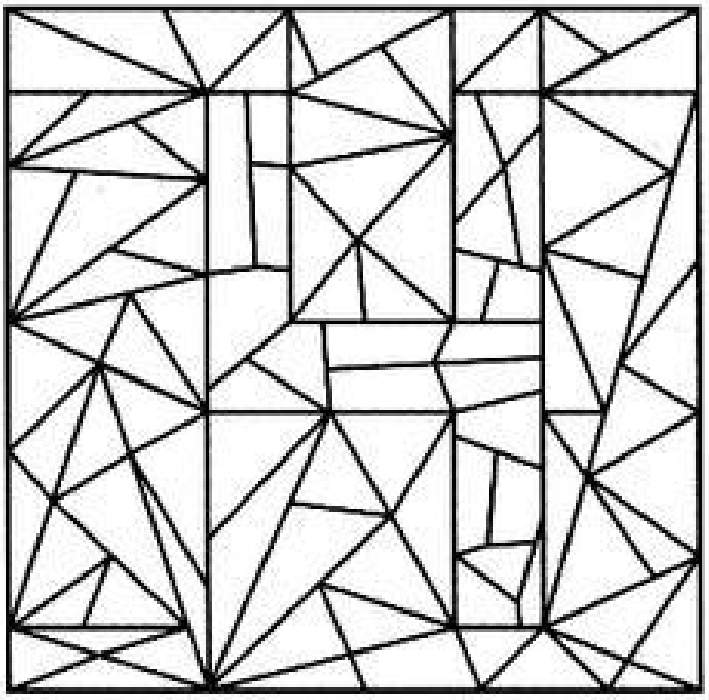

Дорисуй до четырёх.

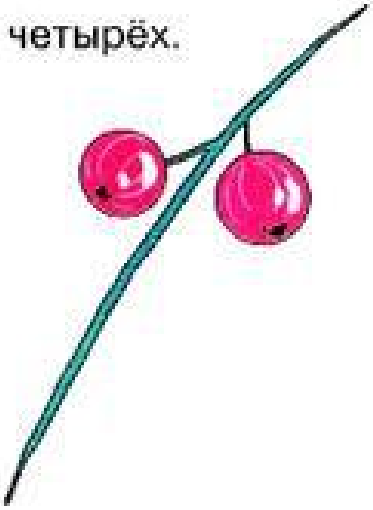

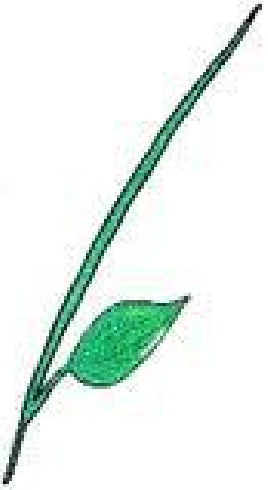

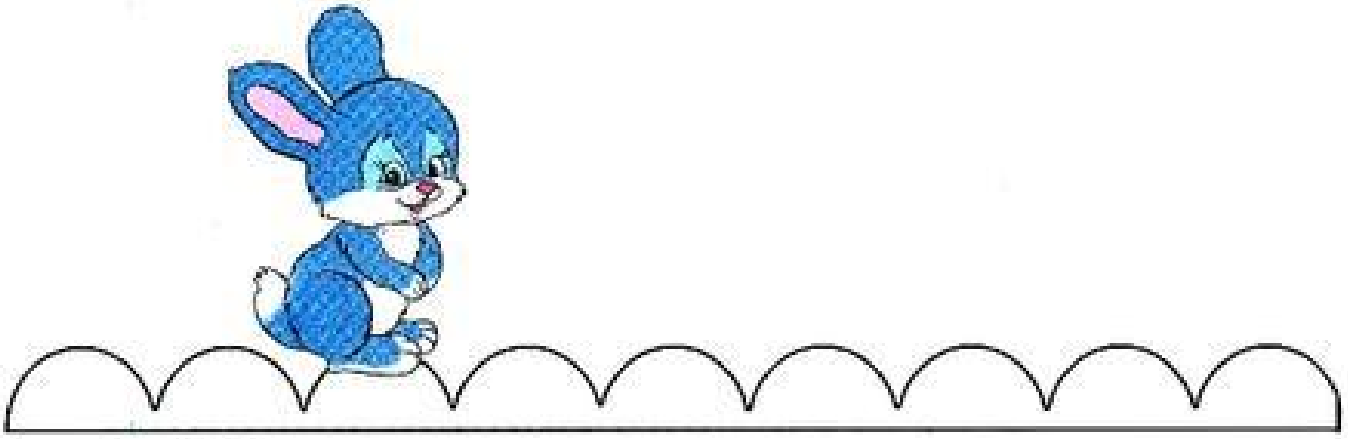

Зайчик прыгает с кочки на кочку. Раскрась кочку, на которой он окажется после четвёртого прыжка.

Прилетели галки,
Сели на палки.
Если на каждую палку
Сядет по одной галке,
То для одной галки
Не хватит палки.
Если же на каждую палку
Сядет по две галки,
То одна из палок
Будет без галок.

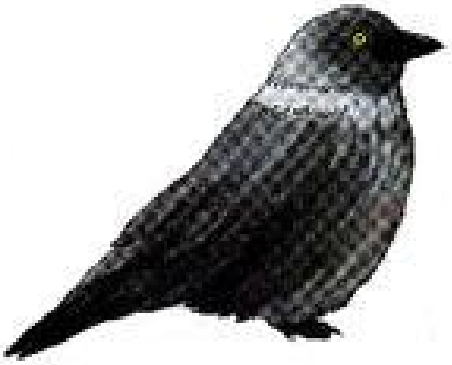

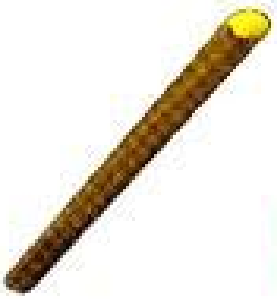

Сколько было галок?
Сколько было палок?

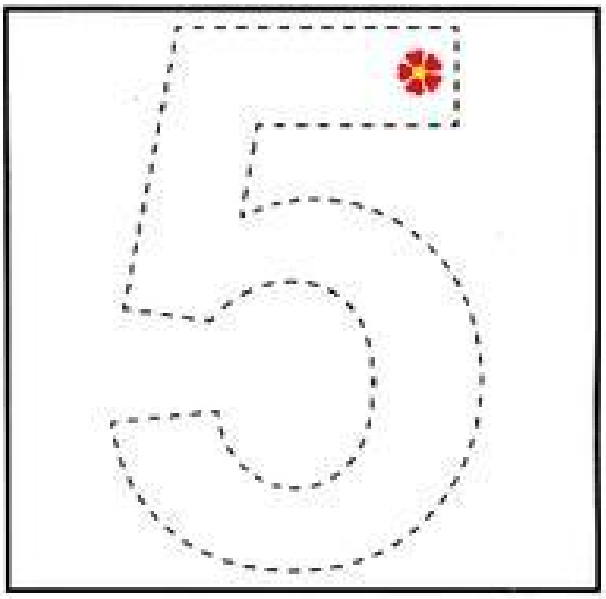

Обведи цифру 5 и укрась её цветочками с пятью лепестками.

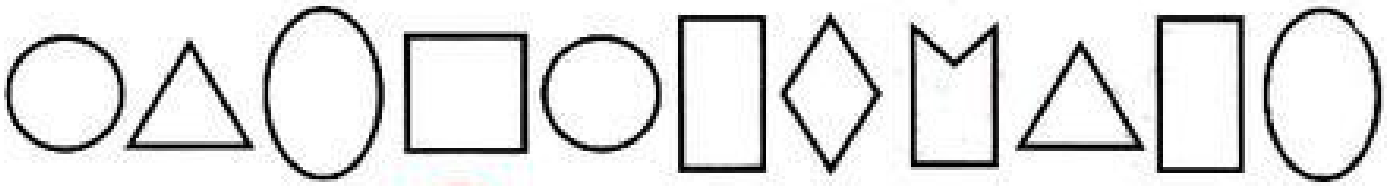

Закрась фигуры, которые не имеют формы круга и находятся между треугольниками.

Сколько их?

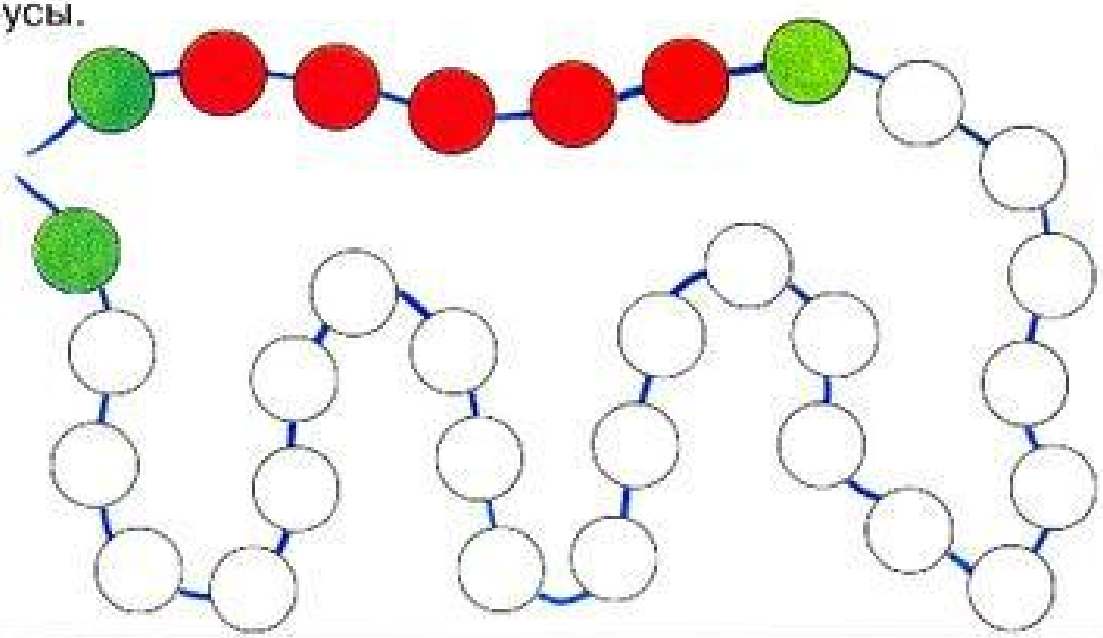

Докрась бусы.

Помоги котёнку-спортсмену найти такой путь, чтобы сумма чисел от старта до финиша равнялась 5.

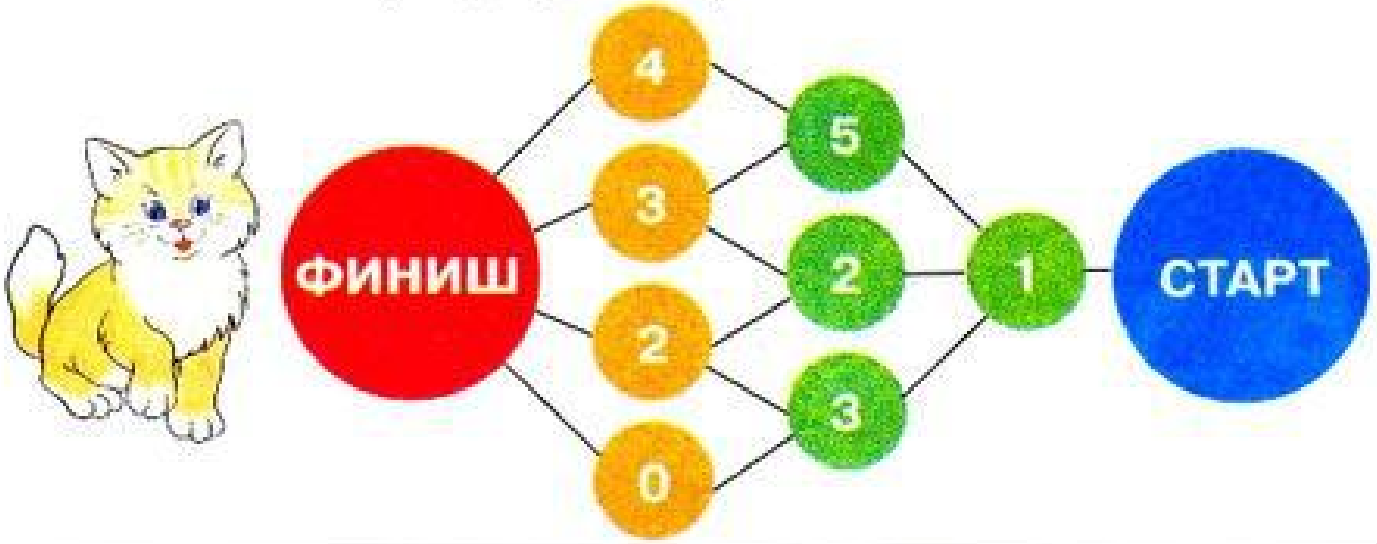

Нарисуй и сосчитай.

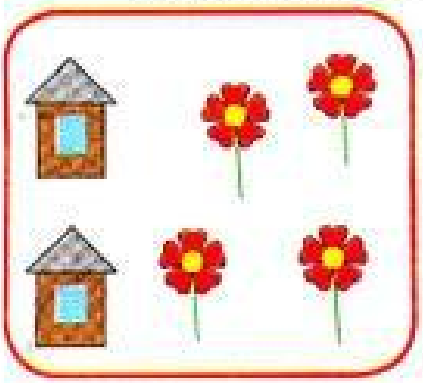

2 + 4 = ...

1 + 5 = ...

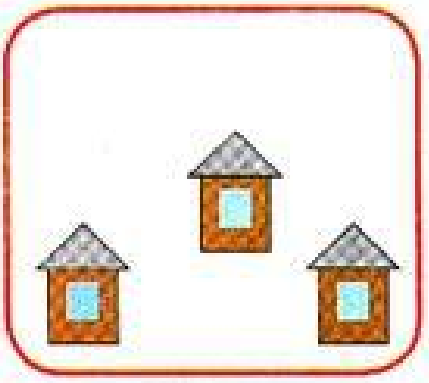

... + ... =

Раскрась «чешуйки» с точками.

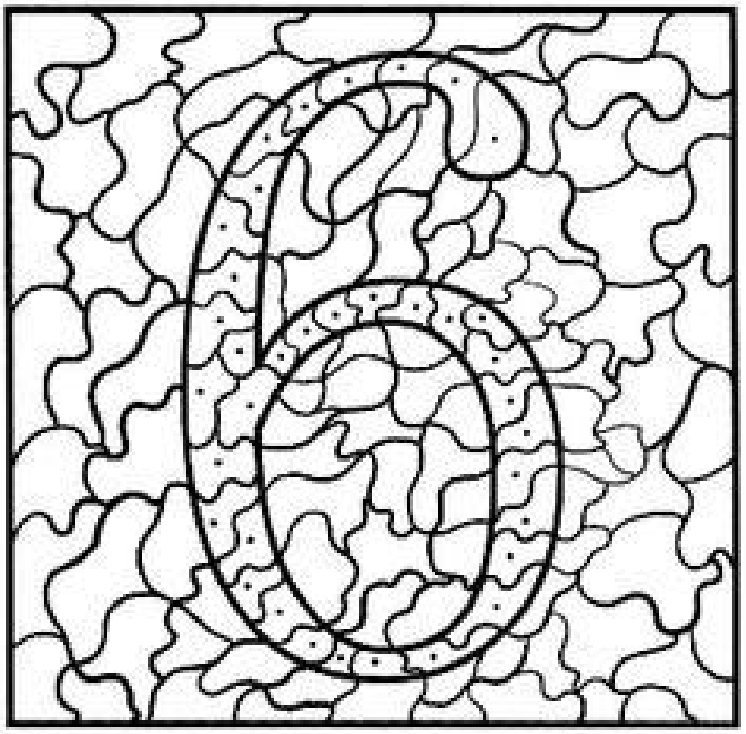

Закрась количество кружков, равное закрашенной цифре.

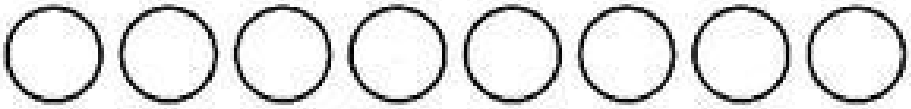

Далее закрась на 2 кружка меньше.

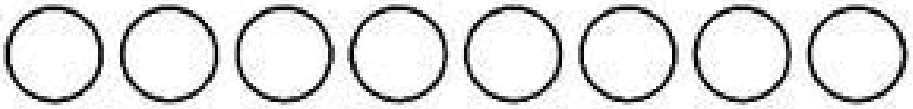

А теперь – на 1 кружок больше, чем в первом ряду.

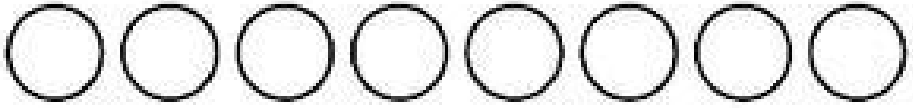

Бабушка связала внукам носки, по одной паре каждому. Сколько внуков у бабушки?

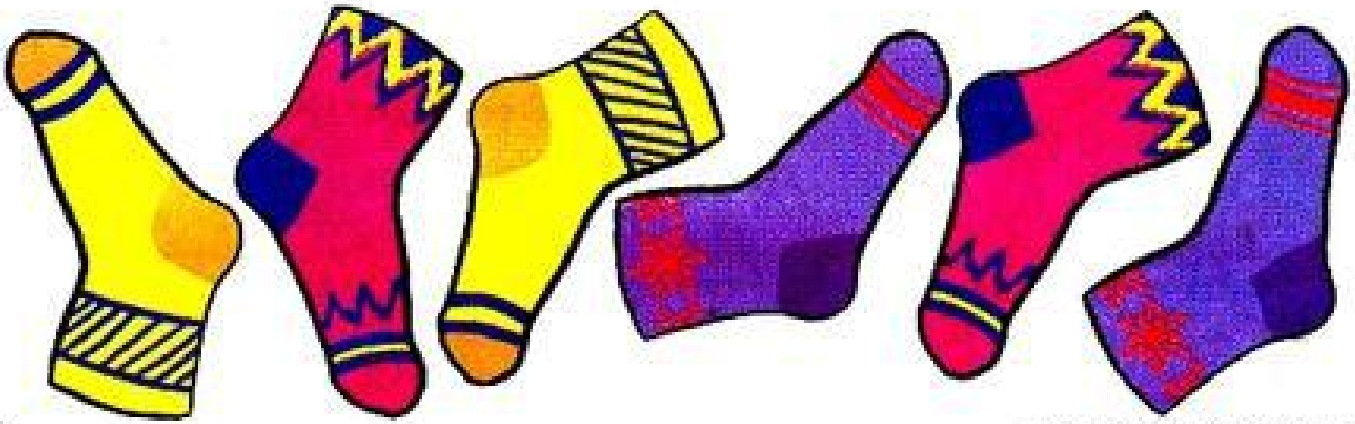

Нарисуй справа по точкам такую же цифру.

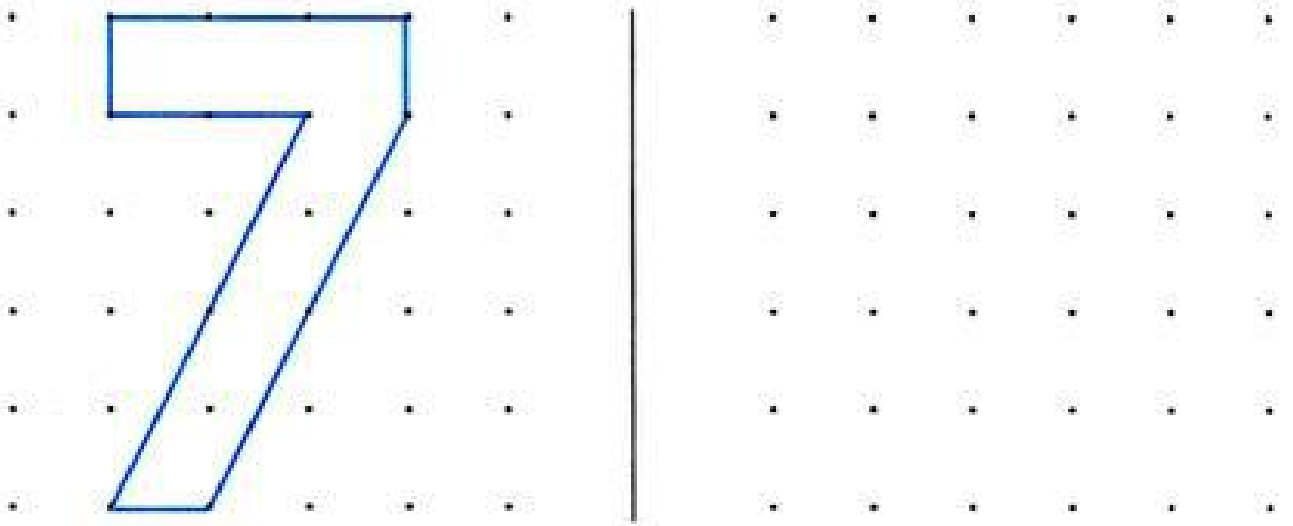

Какая это цифра? Раскрась её.

Реши задачки в стихах:

Ветер дунул, лист сорвал.
Вот ещё один упал.
А потом упало пять.
Кто их может сосчитать?

Нарисуй нужное количество листьев.

Сидят рыбаки
На берегу реки.
Дед Корней
Поймал трёх окуней.
Дед Евсей –
Четырёх карасей.
Сколько рыб рыбаки
Натаскали из реки?

Нарисуй, сколько рыб поймали рыбаки.

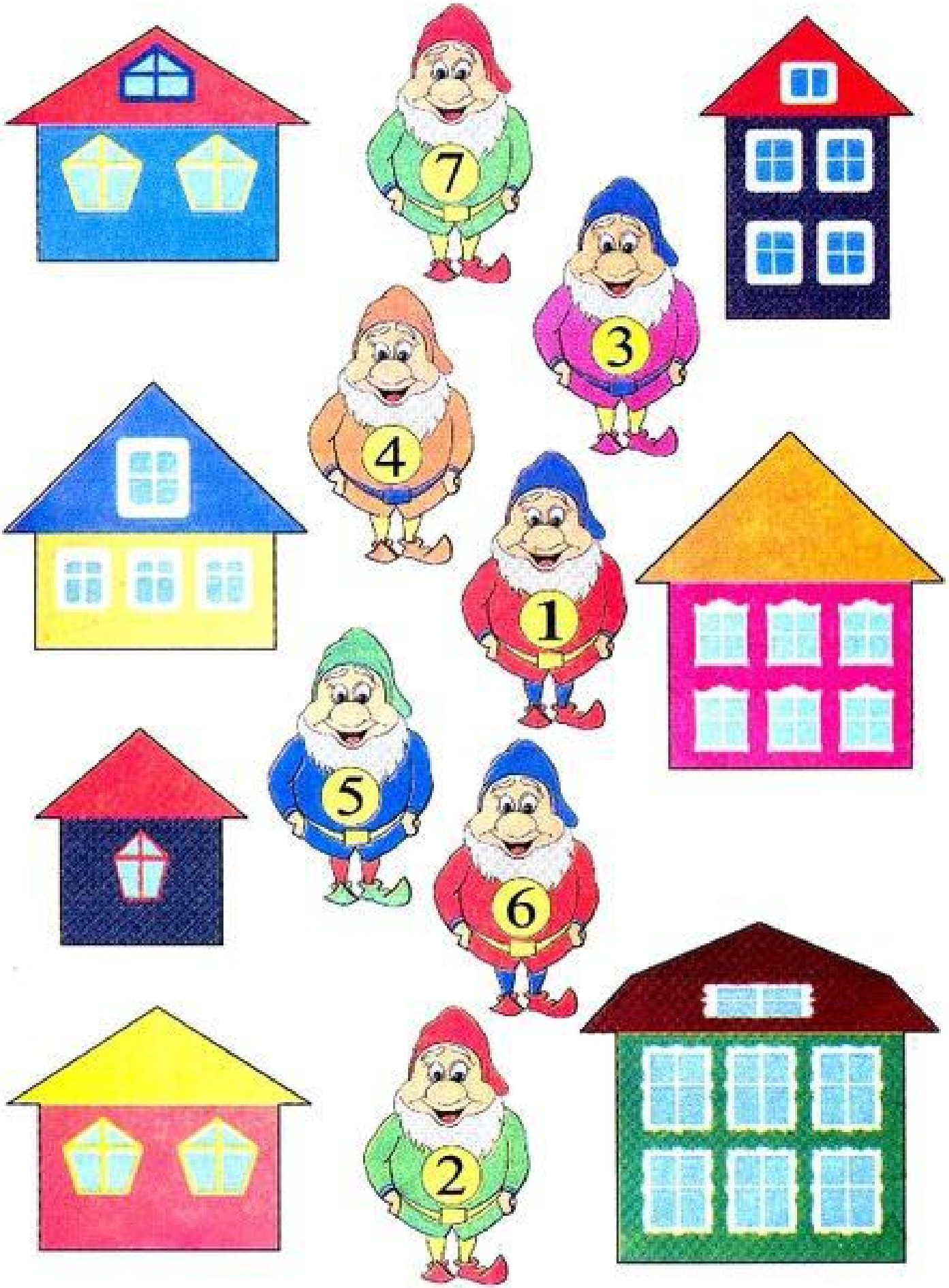

Прочерти каждому гномику дорогу к его дому.

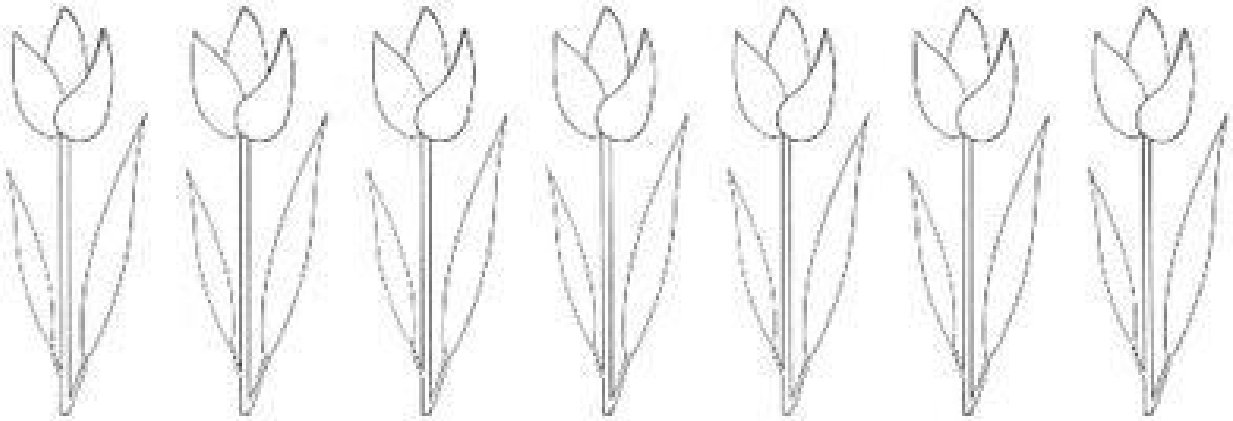

Семь тюльпанов на клумбе росли.
Пять красных к утру расцвели.

Сколько жёлтых будет цветов? Сосчитай и раскрась.

Закончи штриховку.

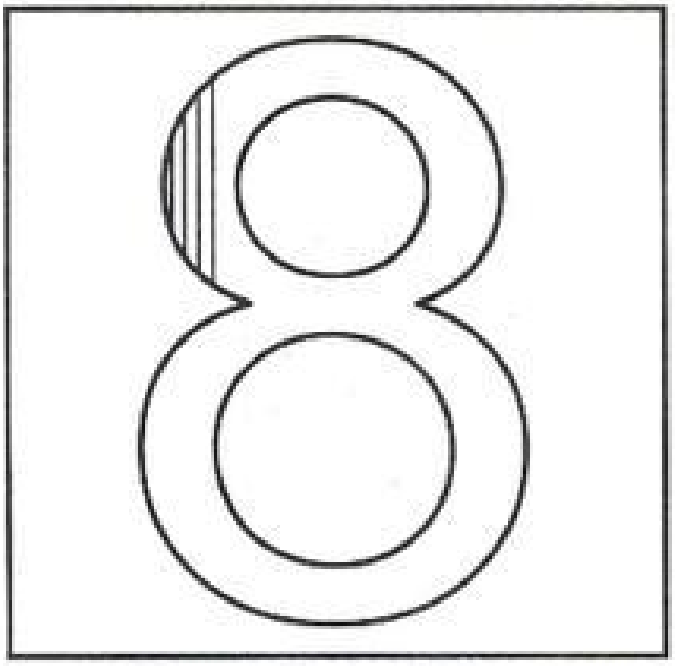

Какая это цифра?

Преврати заготовки:
1) в снеговика,
2) в неваляшку.

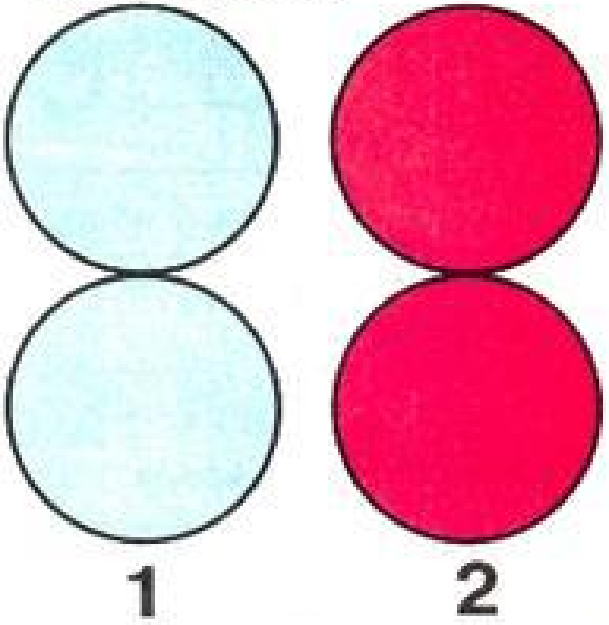

Сосчитай фигурки каждого вида, а потом – сколько всего фигурок.

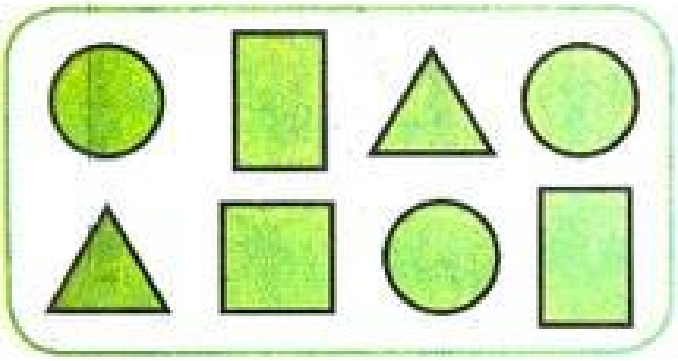

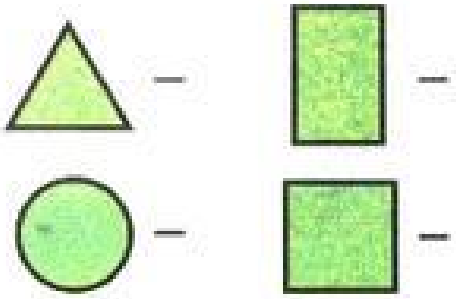

Всего:

Реши примеры и напиши в цветочках нужную цифру.

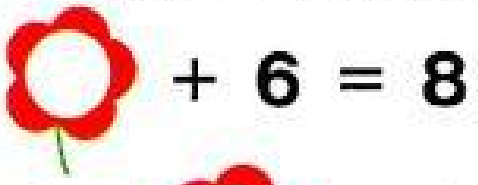
+ 6 = 8

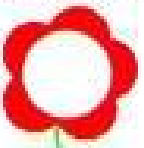
4 + = 8

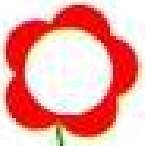
3 + = 8

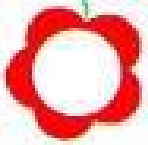
9 – = 8

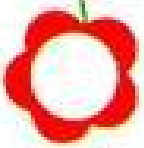
8 – = 5

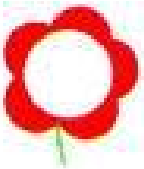
– 2 = 6

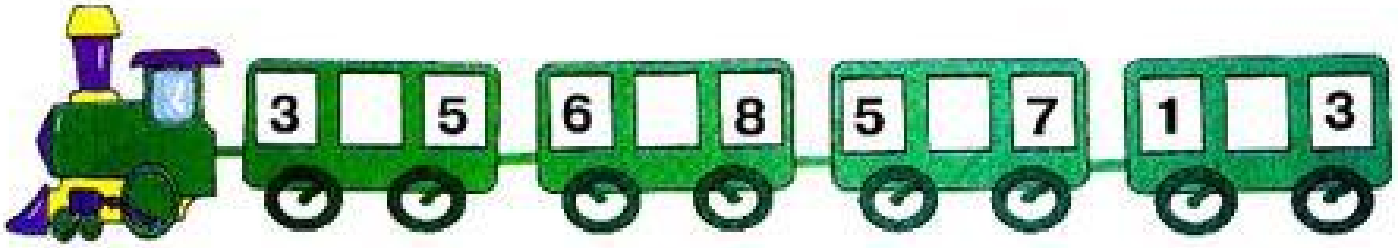

Напиши в окошечках числа, которые едут в поезде между написанными числами.

На дереве созрели 5 яблок. Потом ещё 3.

Раскрась созревшие яблоки красным цветом, а остальные – зелёным.

Сколько созрело яблок?

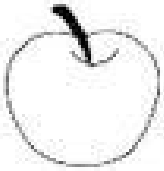

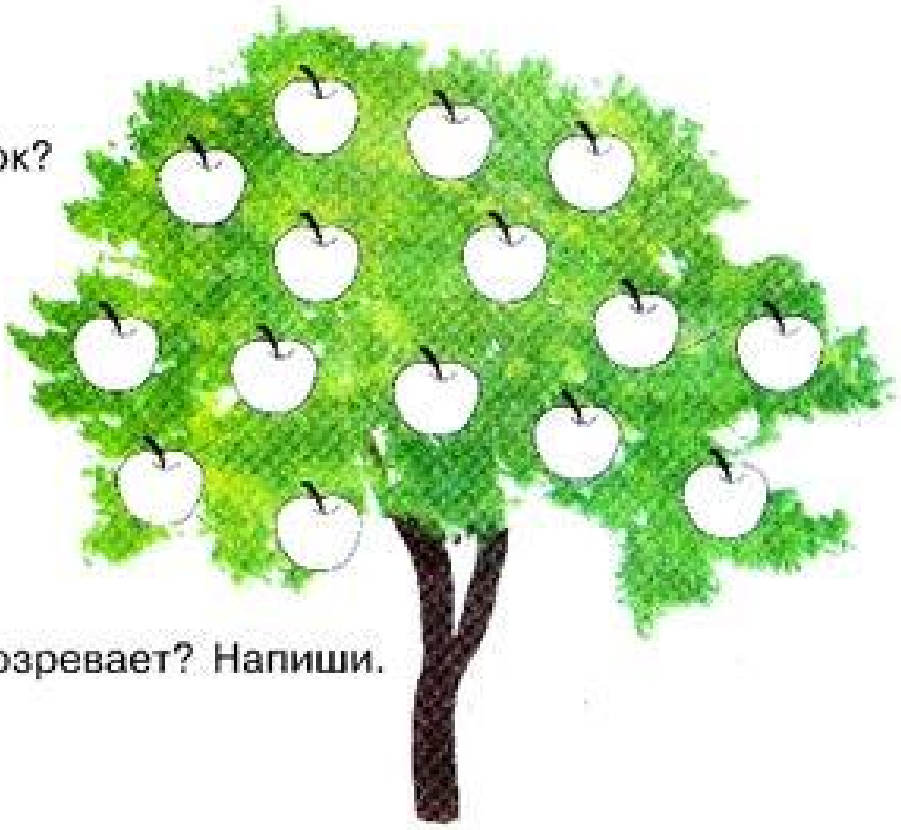

Сколько яблок ещё созревает? Напиши.

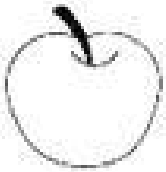

Что изменилось?

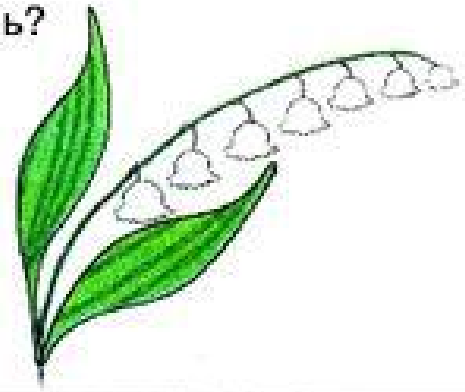

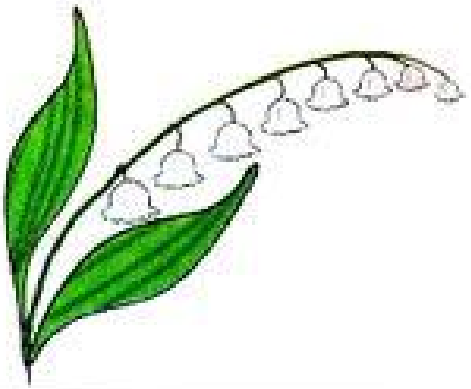

Нарисуй по клеточкам такую же цифру 9. Раскрась обе цифры по-разному.

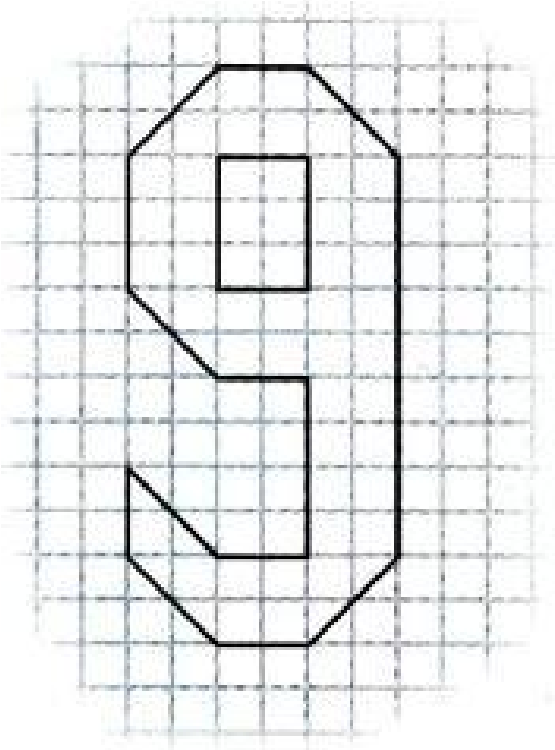

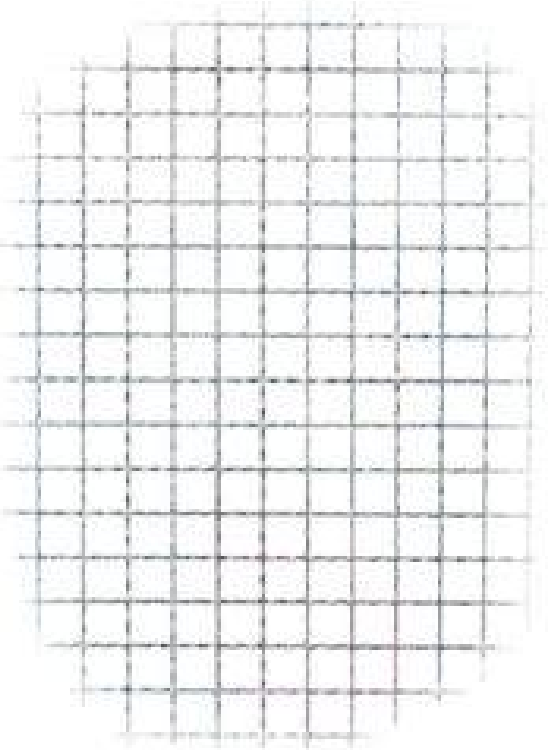

Распутай клубок и найди спрятанные цифры.

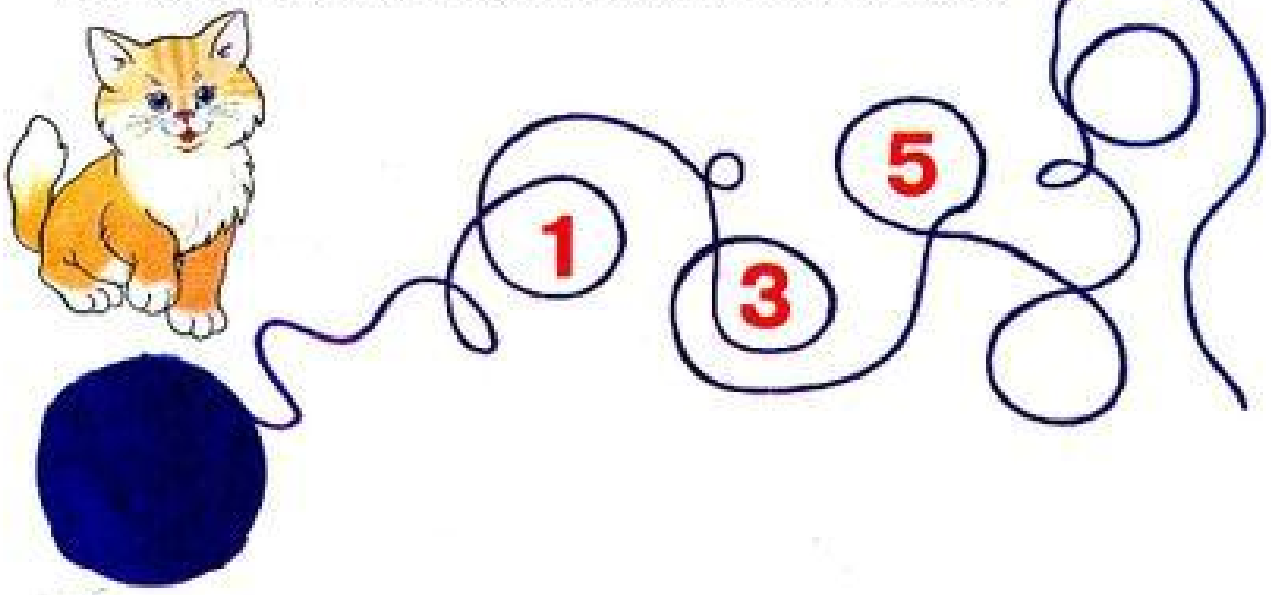

Разгадай слова, решив примеры.

Б	О	Щ	С	А	К	Т	У	И
1	2	3	4	5	6	7	8	9

6 – 2 =			9 – 3 =			7 – 4 =		
6 – 4 =			4 + 4 =			4 + 5 =		
3 + 3 =			8 – 7 =			3 + 4 =		

Цифра над каждой божьей коровкой показывает, сколько ей лет сейчас. Нарисуй то количество точек на спинке букашки, сколько ей было лет один год назад.

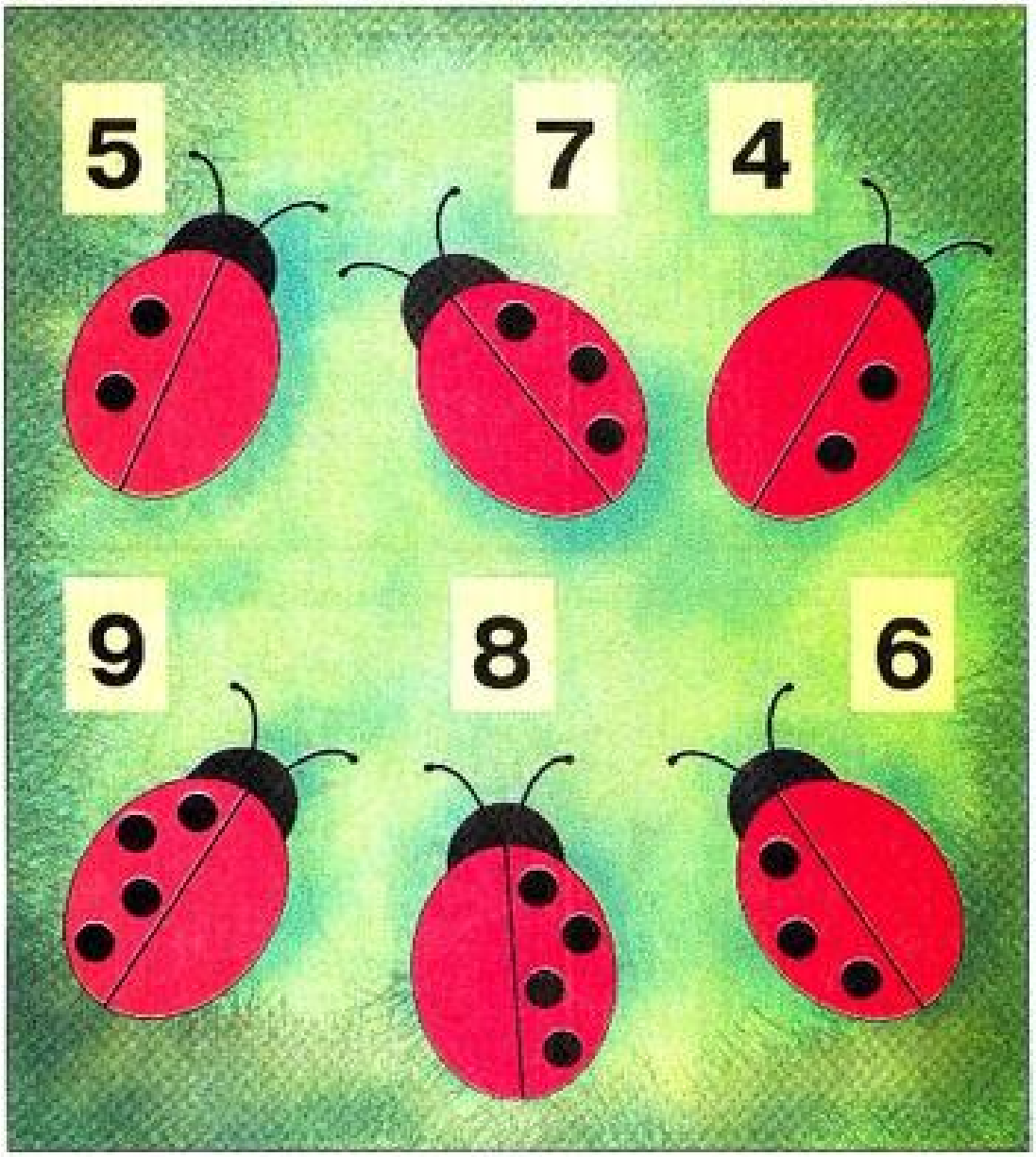

Сосчитай груши на тарелках и соедини с нужным числом.

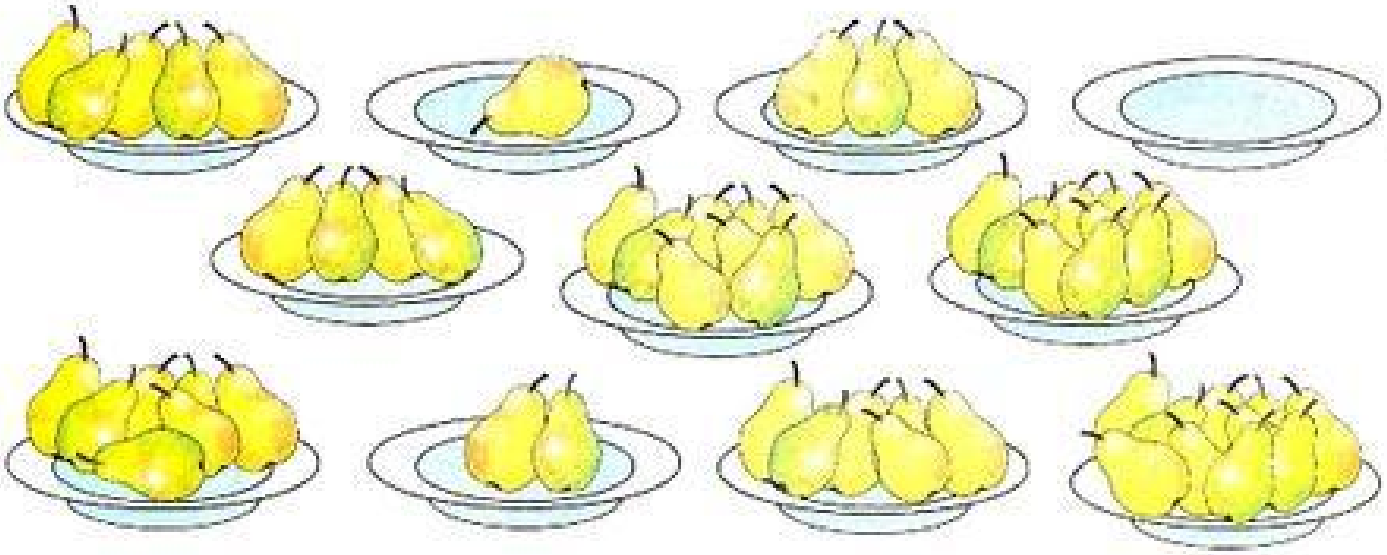

0 1 2 3 4 5 6 7 8 9 10

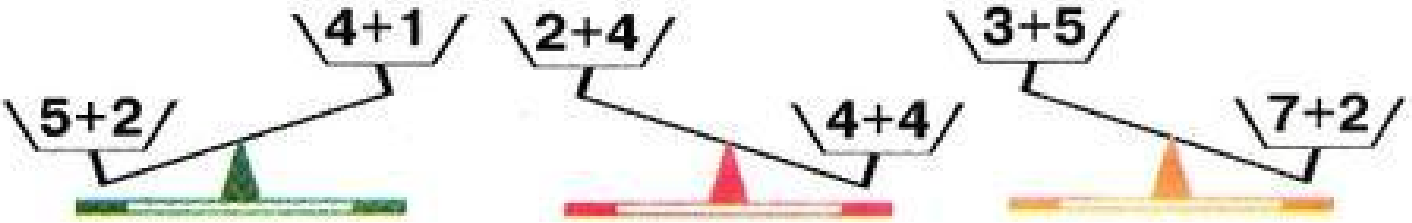

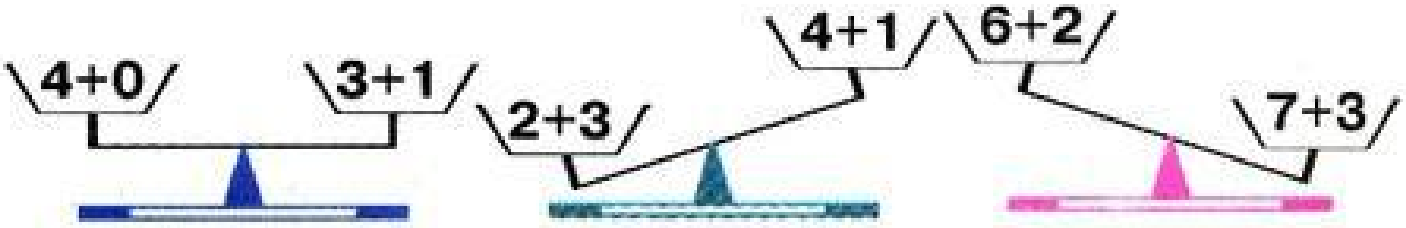

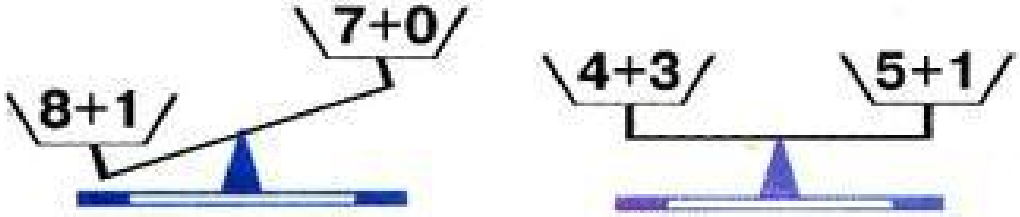

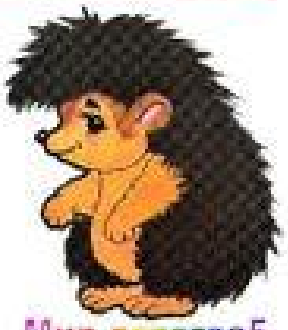

На числовых весах та чашка тяжелее, на которой ответ больше. Помоги ёжику найти те весы, которые показывают правильно. Обведи их.

Мир детства5.

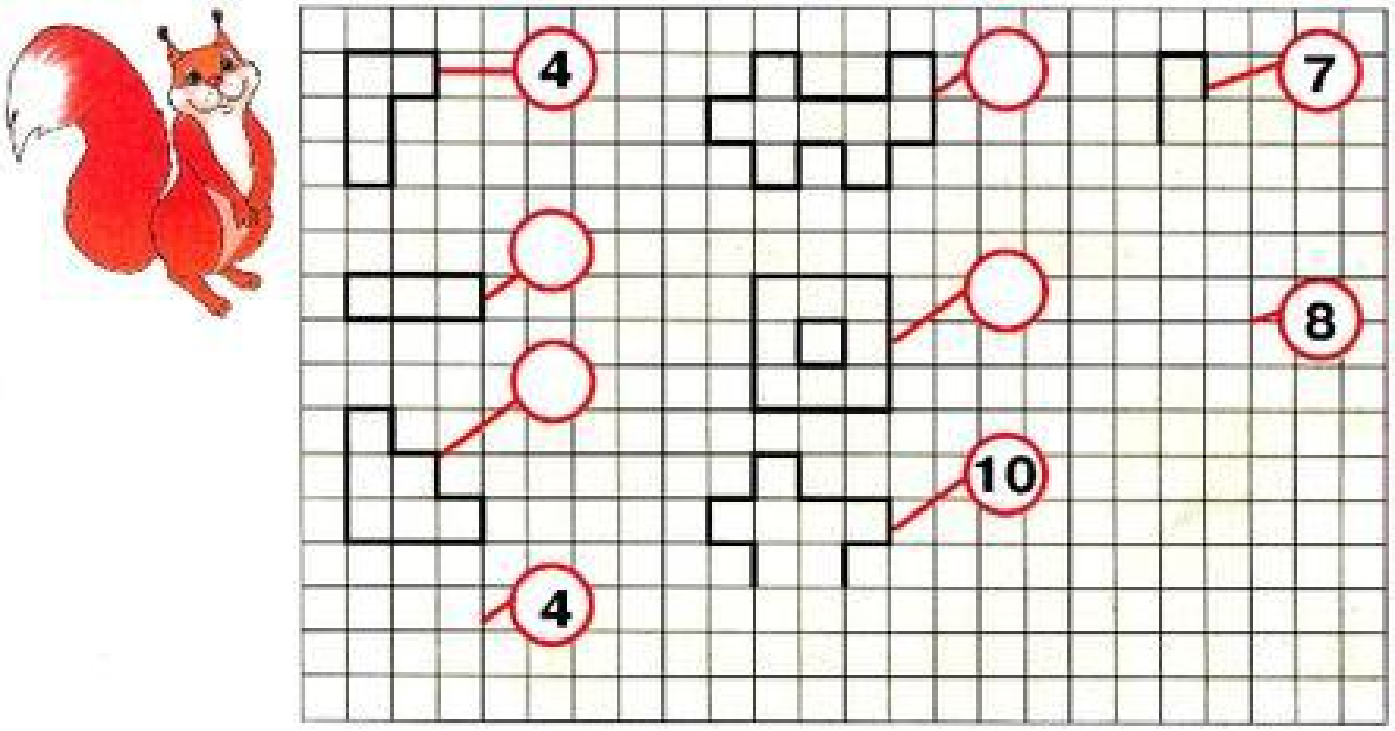

Помоги белочке вставить пропущенные числа и дорисовать рисунки.

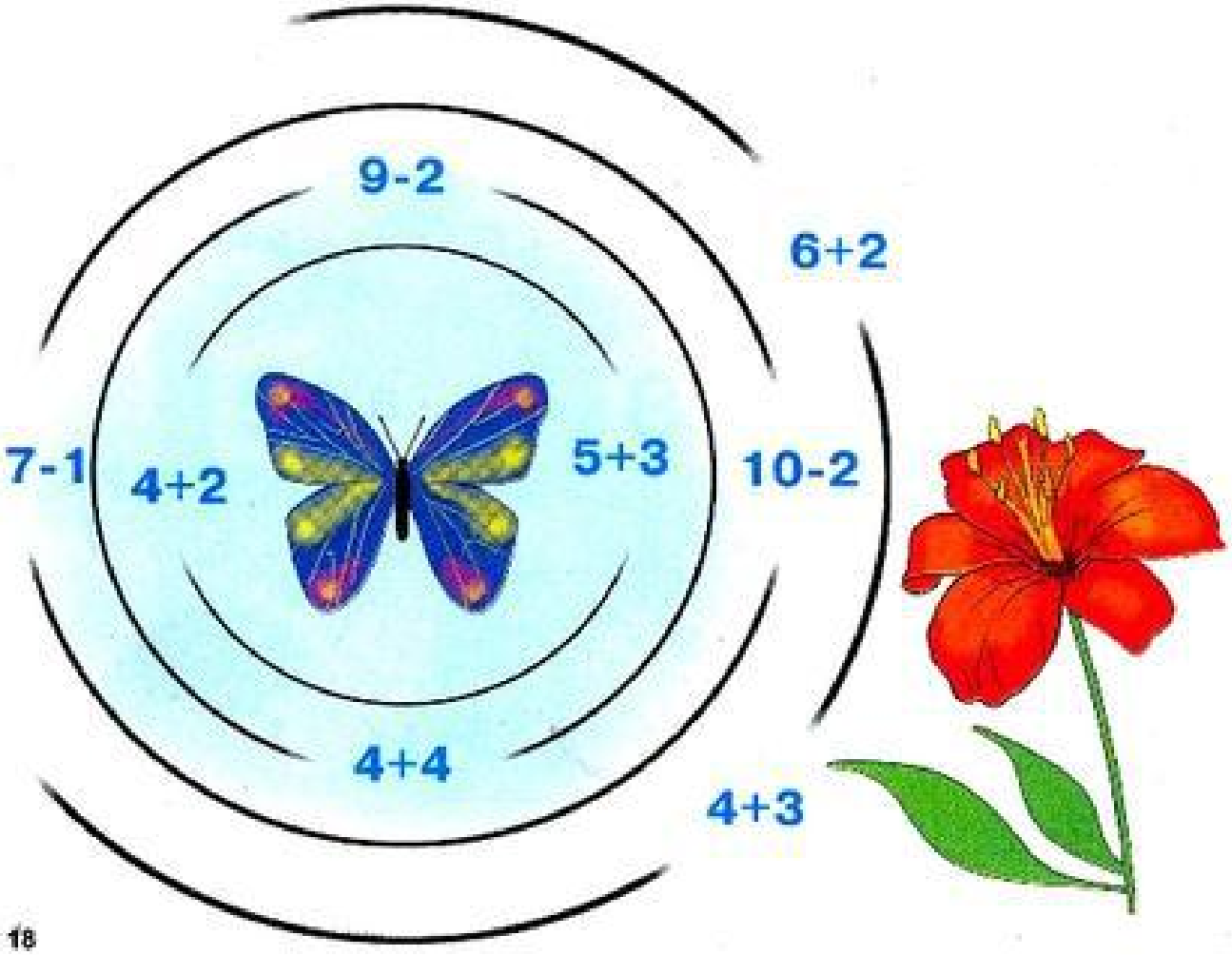

Помоги бабочке долететь до цветочка. Ей можно пролетать только в те отверстия, сумма чисел которых равна 8.

Сколько половинок овощей лежит на каждой тарелке? Сколько было целых овощей?

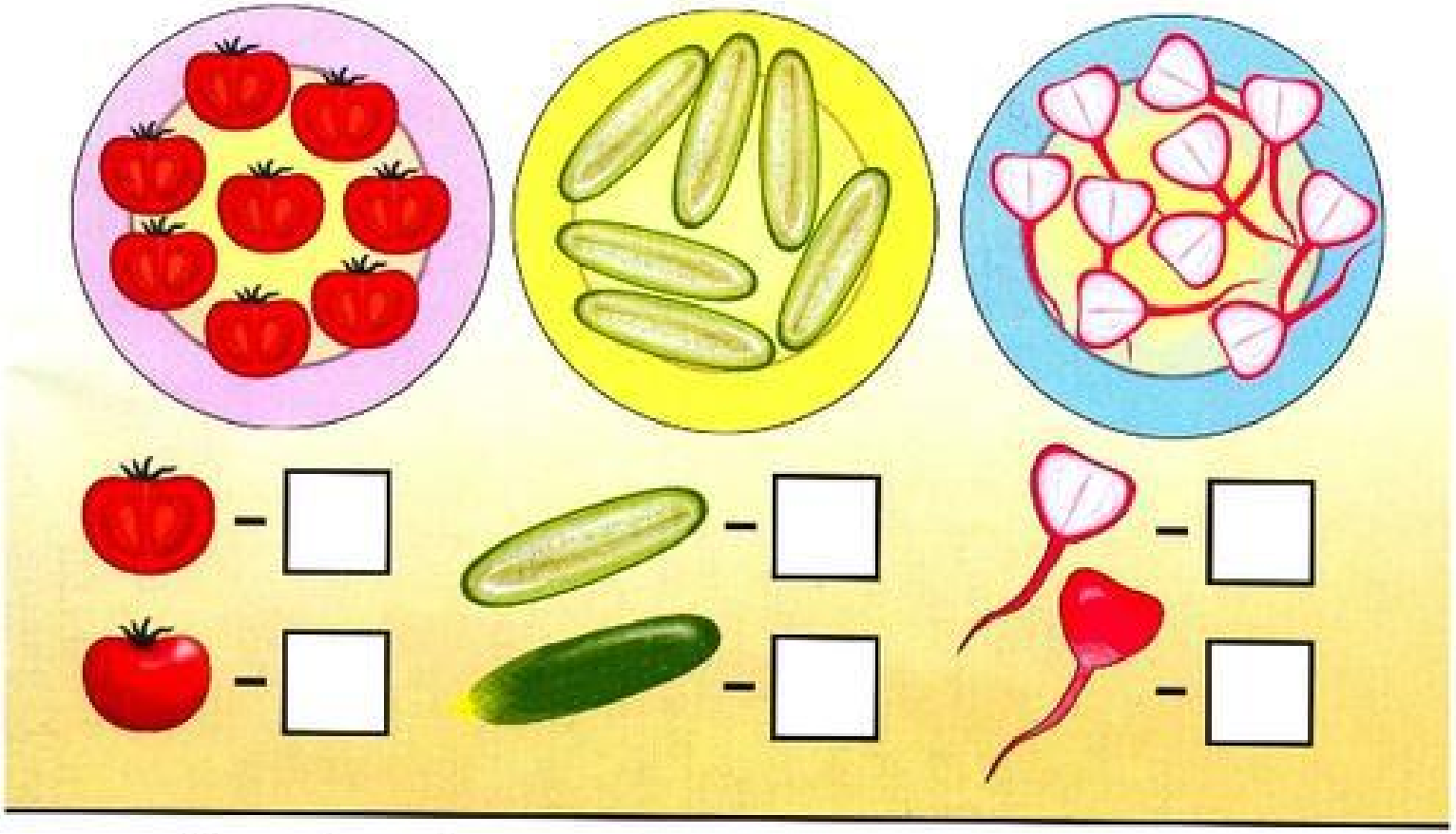

Каждый шарфик соедини с подходящей ему шапочкой и раскрась.

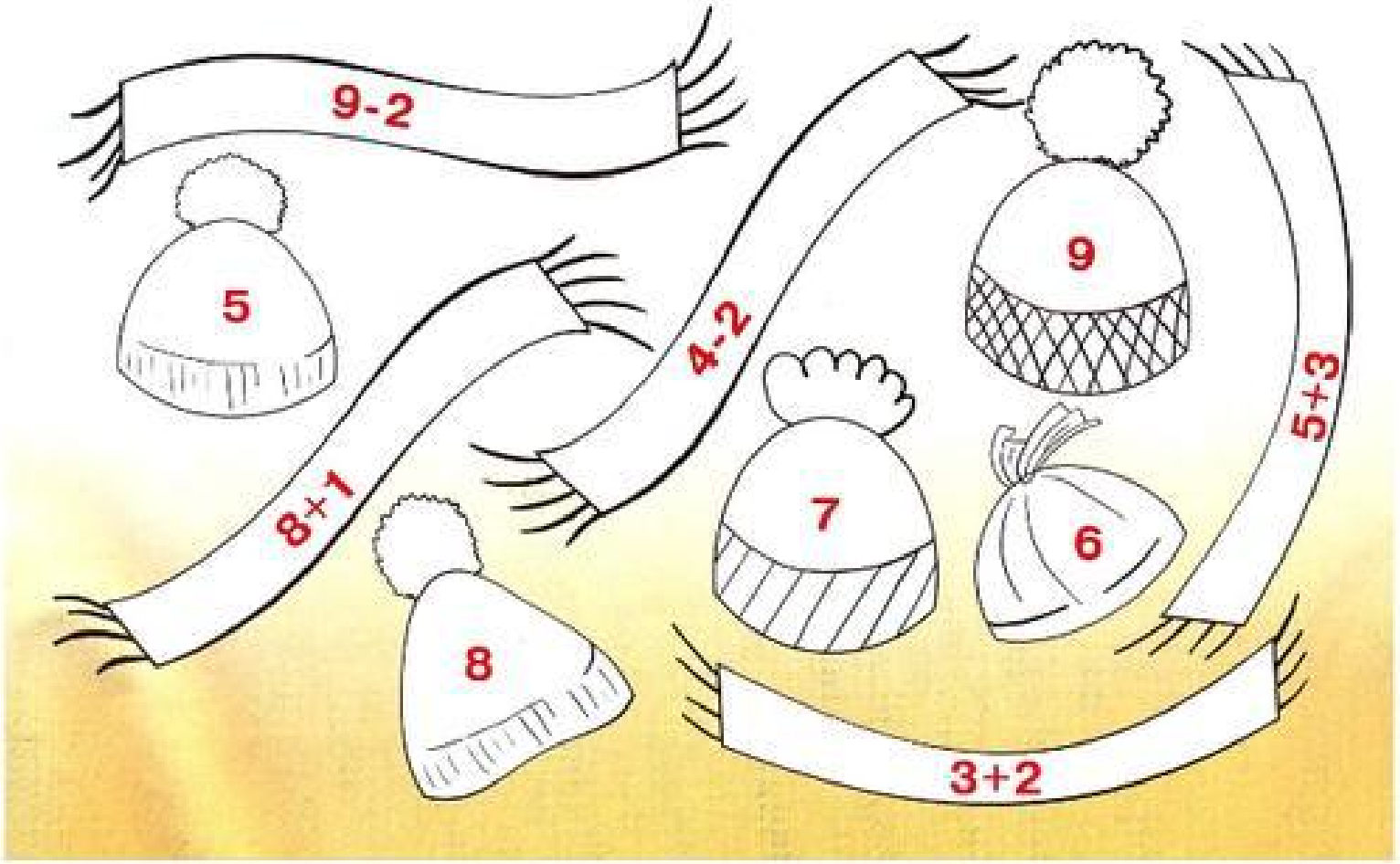